20

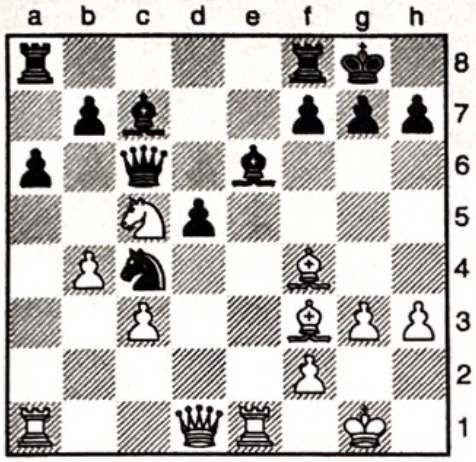

W

Wie konnte Weiß eine Fesselung aufbauen und ausnutzen?

21

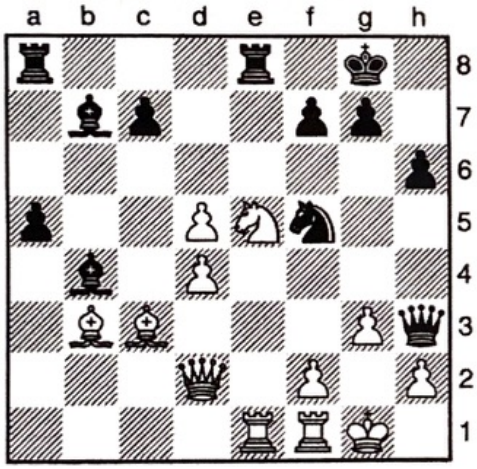

S

Zwei zwingende Züge machten kurzen Prozess mit Weiß. Welche?

22

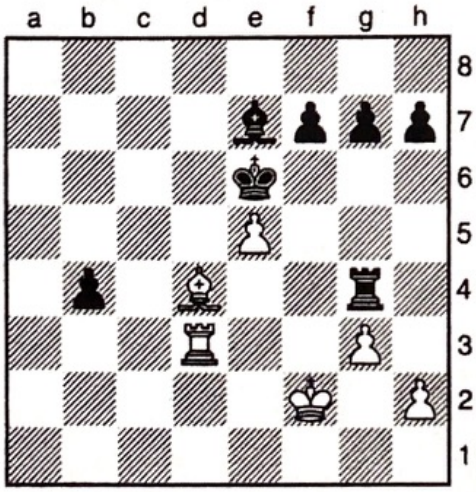

S

Wie konnte Schwarz die Partie schnell für sich entscheiden?

23

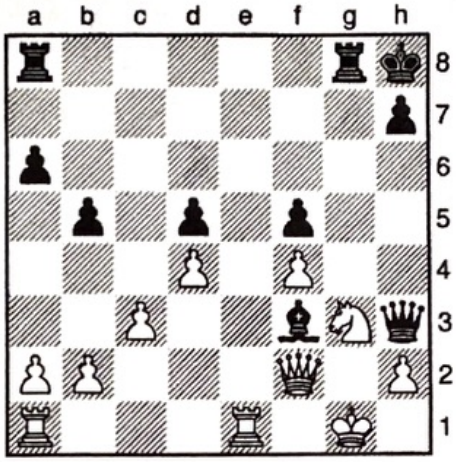

S

Finden Sie eine Gewinnkombination für Schwarz.

24

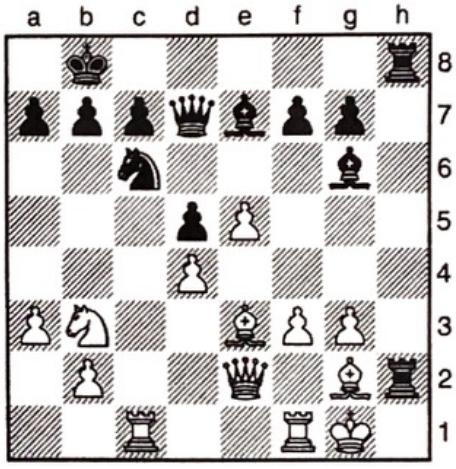

S

Wie gewann Schwarz Material?

25

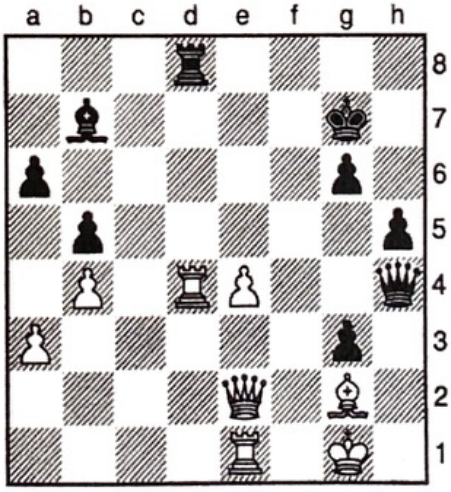

S

Hat Schwarz etwas Besseres als 35...♖xd4?